SALTI AVANTI E SALTI INDIETRO

Questa linea serve per visualizzare la successione dei numeri.
Sulla linea si possono compiere due tipi di spostamenti.

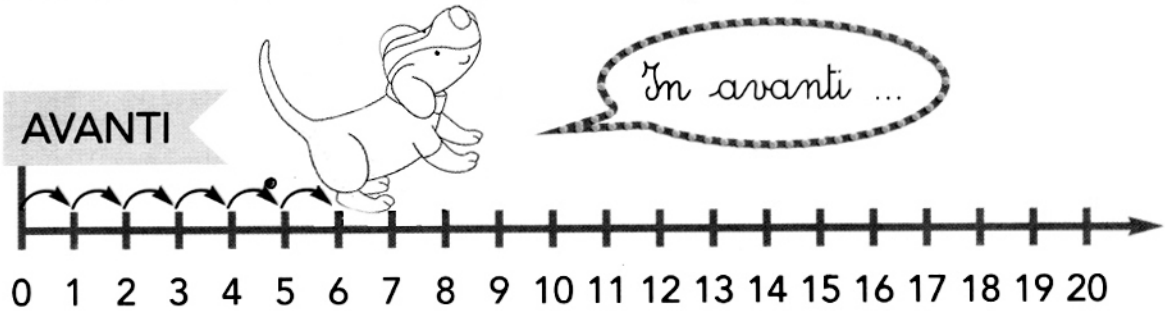

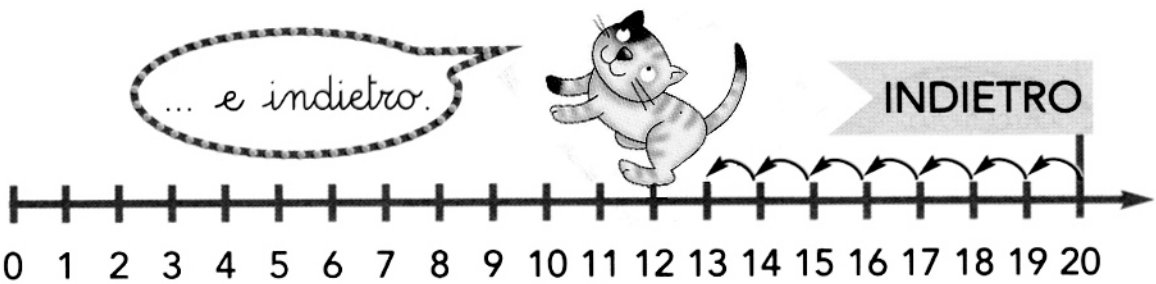

✤ Parti da $\boxed{8}$ e vai avanti di 6. Arrivi a △.

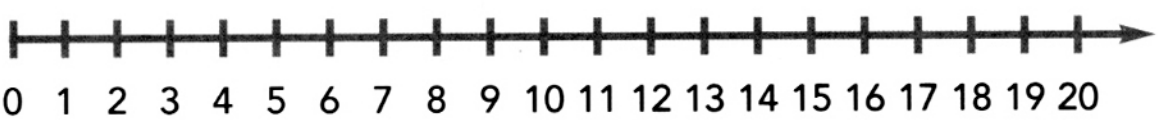

✤ Parti da $\boxed{12}$ e vai indietro di 10. Arrivi a △.

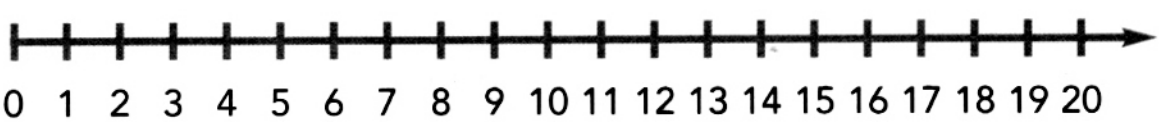

✤ Parti da $\boxed{14}$ e arriva a △18.

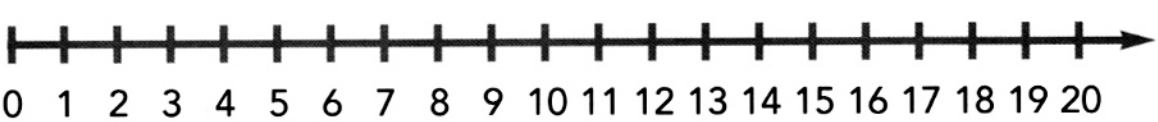

✻ Ti sei spostato avanti o indietro? .....

✻ Quanti passi hai compiuto? .....

http://www.mondosilma.com